Nullserie 2010

Qualifikationsverfahren
Spengler / Spenglerin EFZ

Pos. 2.2 Fachgespräch

Zusatzblätter

Aufgabe 1

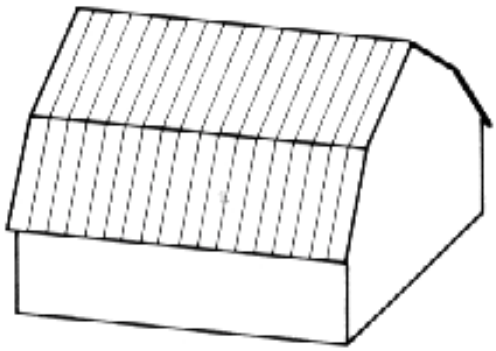

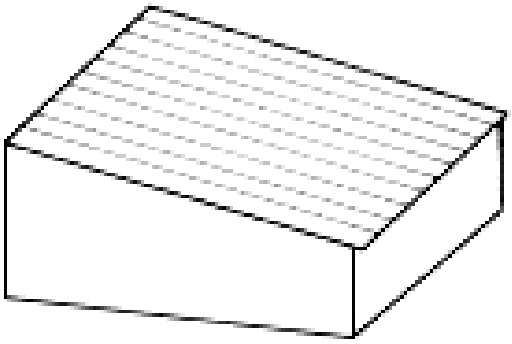

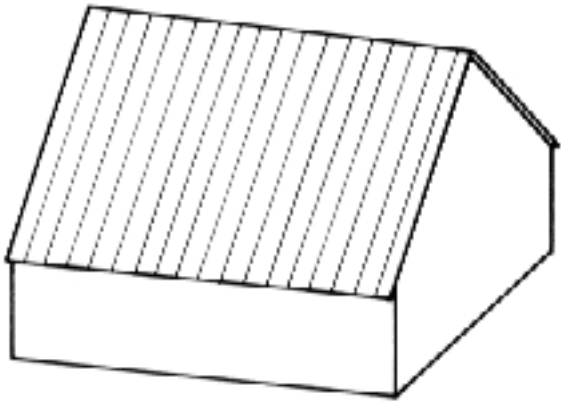

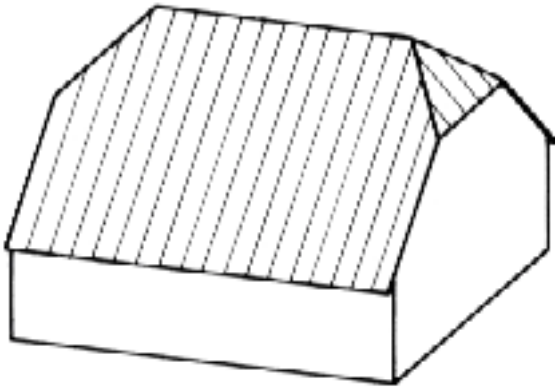

Benennen Sie die aufgeführten Dachformen.

Aufgabe 2
Skizzieren Sie den Grundriss eines Walmdaches.

Aufgabe 3

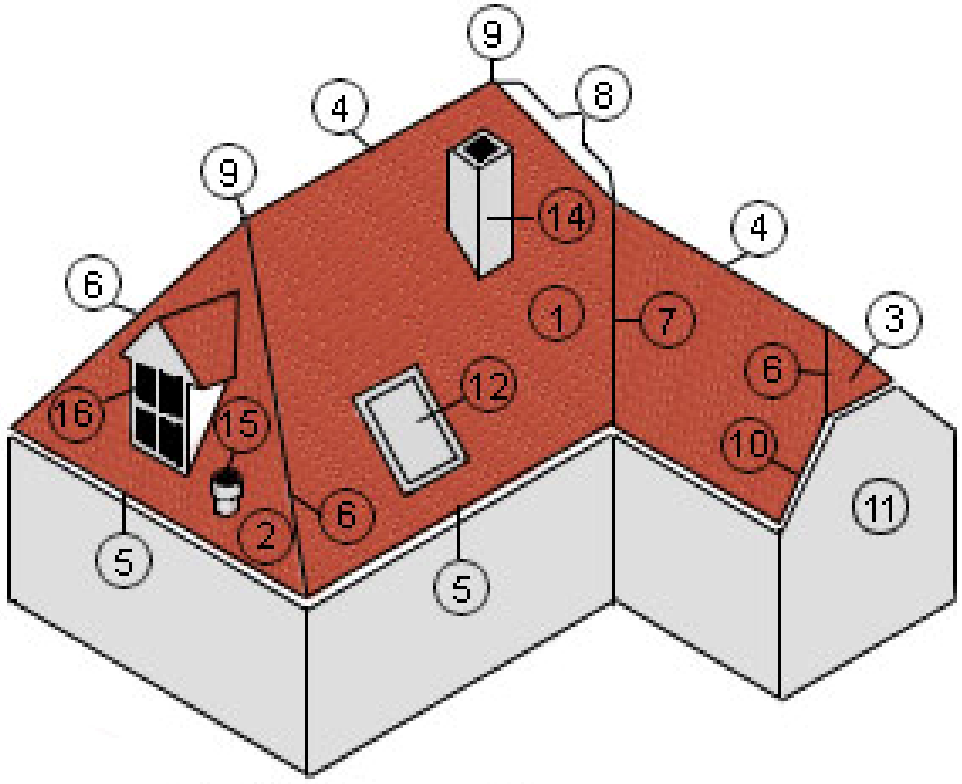

Benennen Sie acht von diesen Dachteilen.

Aufgabe 4

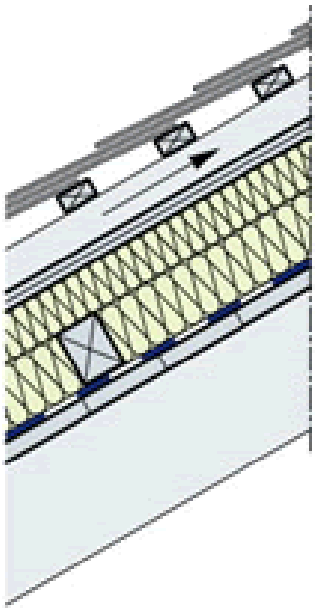

Benennen Sie die einzelnen Schichten.

Aufgabe 11

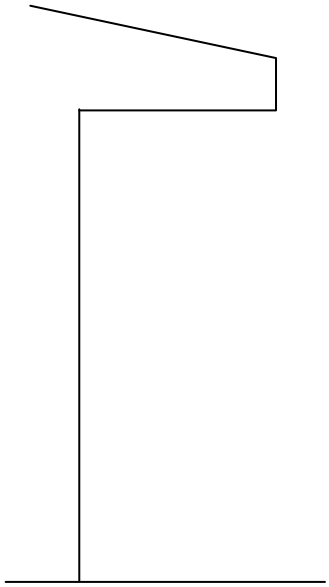

Skizzieren Sie ein Ablaufrohr vom Stutzen bis zum Kanalanschluss.

Aufgabe 12

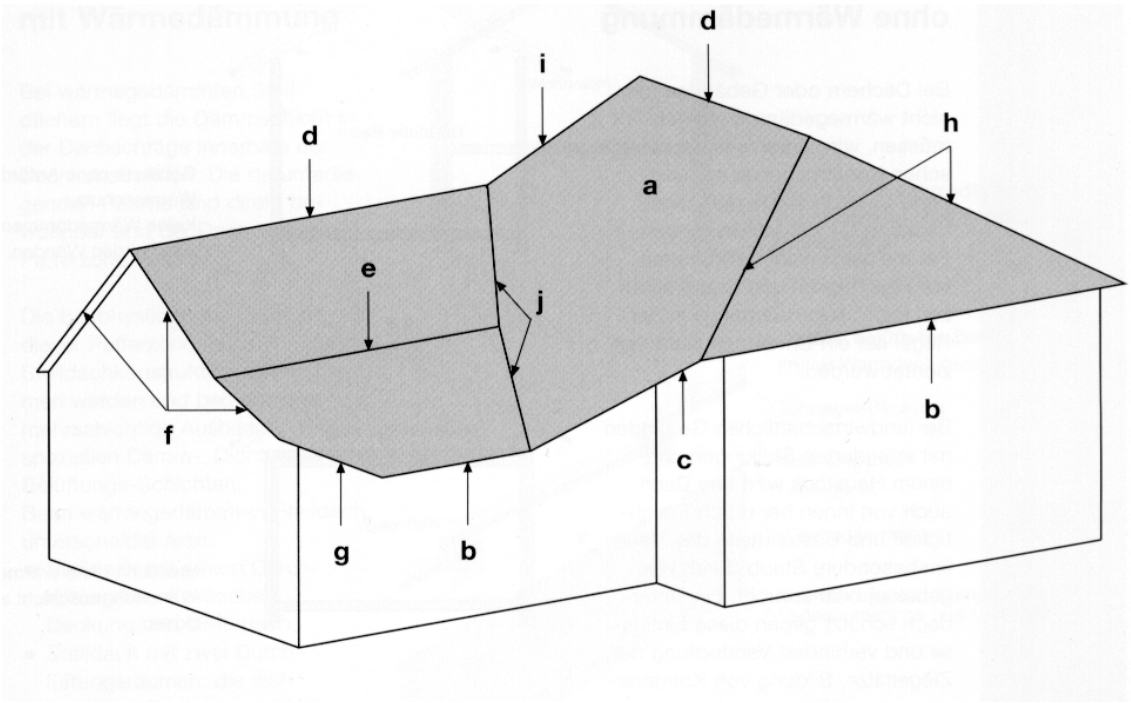

Welche Blechprofile werden wo montiert?

(Mindestens Vier)

Aufgabe 13

Einlaufblech	Kehlblech
Brustblech	Dachbruchblech

Aufgabe 14

Skizieren und vermassen Sie ein Ortblech.

Aufgabe 18

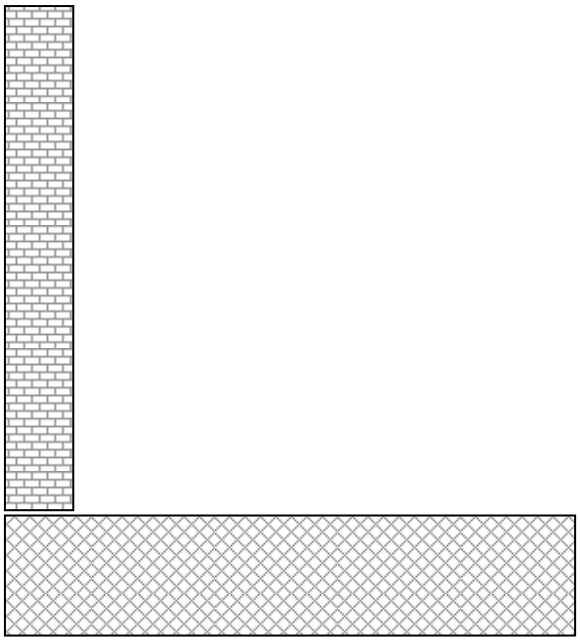

Skizzieren Sie einen dichten Wandanschluss.
Die Wand wird wärmegedämmt.
Das Flachdach begehbar, machen Sie einen Vorschlag für die Nutzschicht.

Aufgabe 21

Skizzieren Sie einen Traufabschluss bei einem Doppelfalzdach.

Aufgabe 23

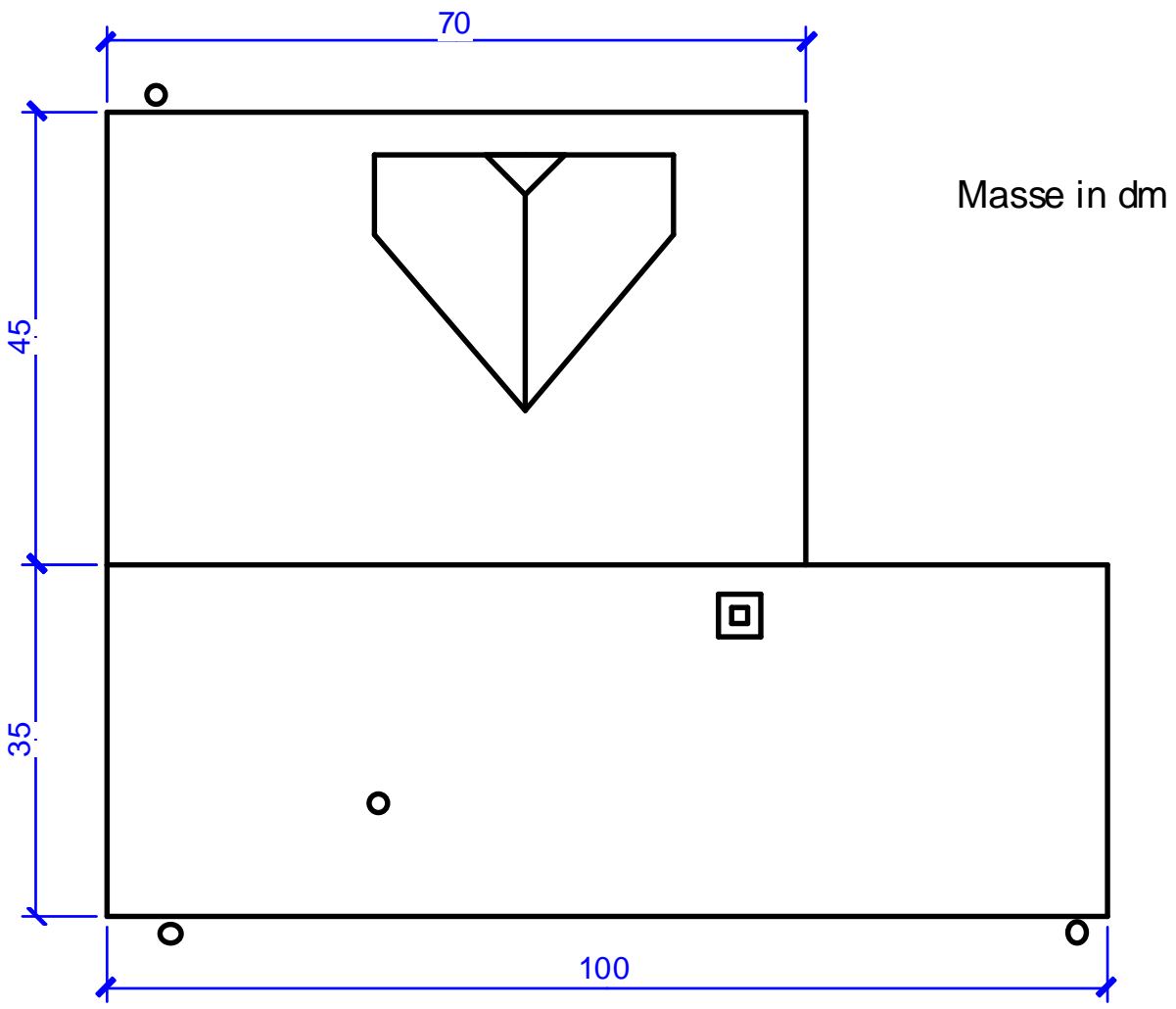

Planen Sie eine Blitzschutzanlage.